Kl.5a,5b -27.05.2020r. Temat przeznaczony na 2 godziny lekcyjne.
Karta pracy *Szkice techniczne*

imię i nazwisko

klasa data

1.

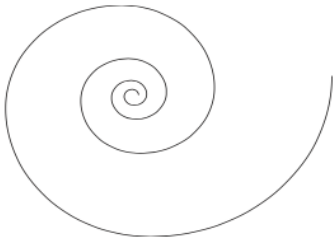

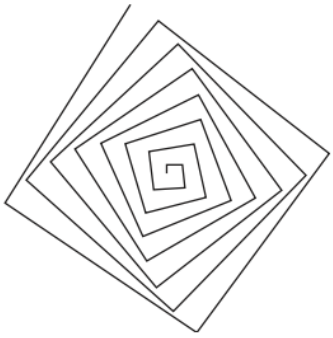

Odwzoruj przedstawione kształty w formie szkiców.

2. Narysuj odręcznie trzy okręgi o różnych średnicach.

www.dlanauczyciela.pl
© Copyright by Nowa Era Sp. z o.o.

3.

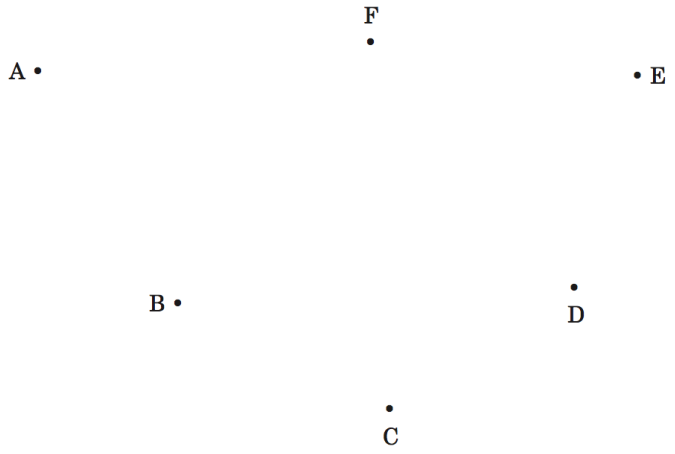

Połącz kolejne punkty liniami prostymi rysowanymi odręcznie.

4.

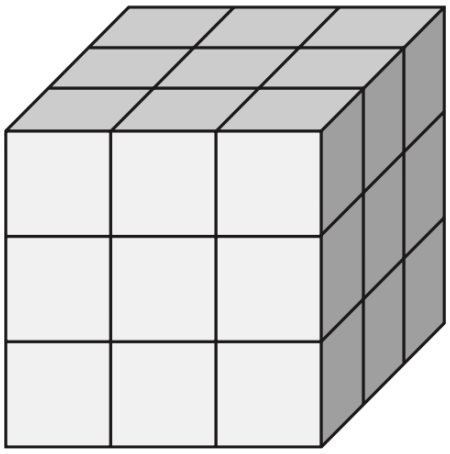

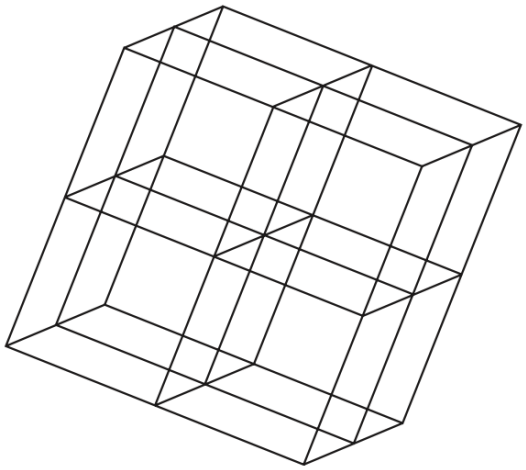

Dokończ rysunek tak, aby powstał kształt kostki Rubika.

5.

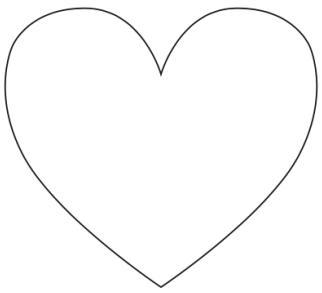

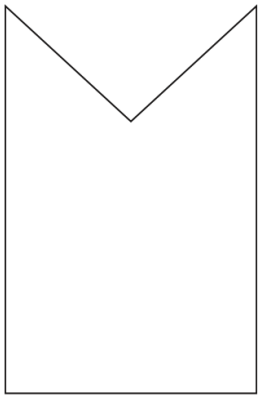

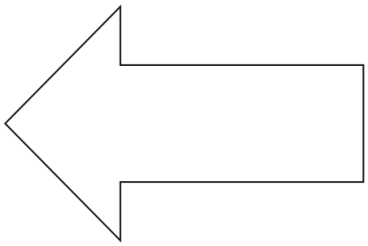

Wyznacz oś symetrii każdej z przedstawionych figur.

www.dlanauczyciela.pl
© Copyright by Nowa Era Sp. z o.o.